




LE PAYSAGE

valeur 3 points

Complétez le tableau de droite en regardant bien le paysage.

Expliquez comment vous avez trouvé les réponses.



	
	5
	
	6