LES CERFS-VOLANTS

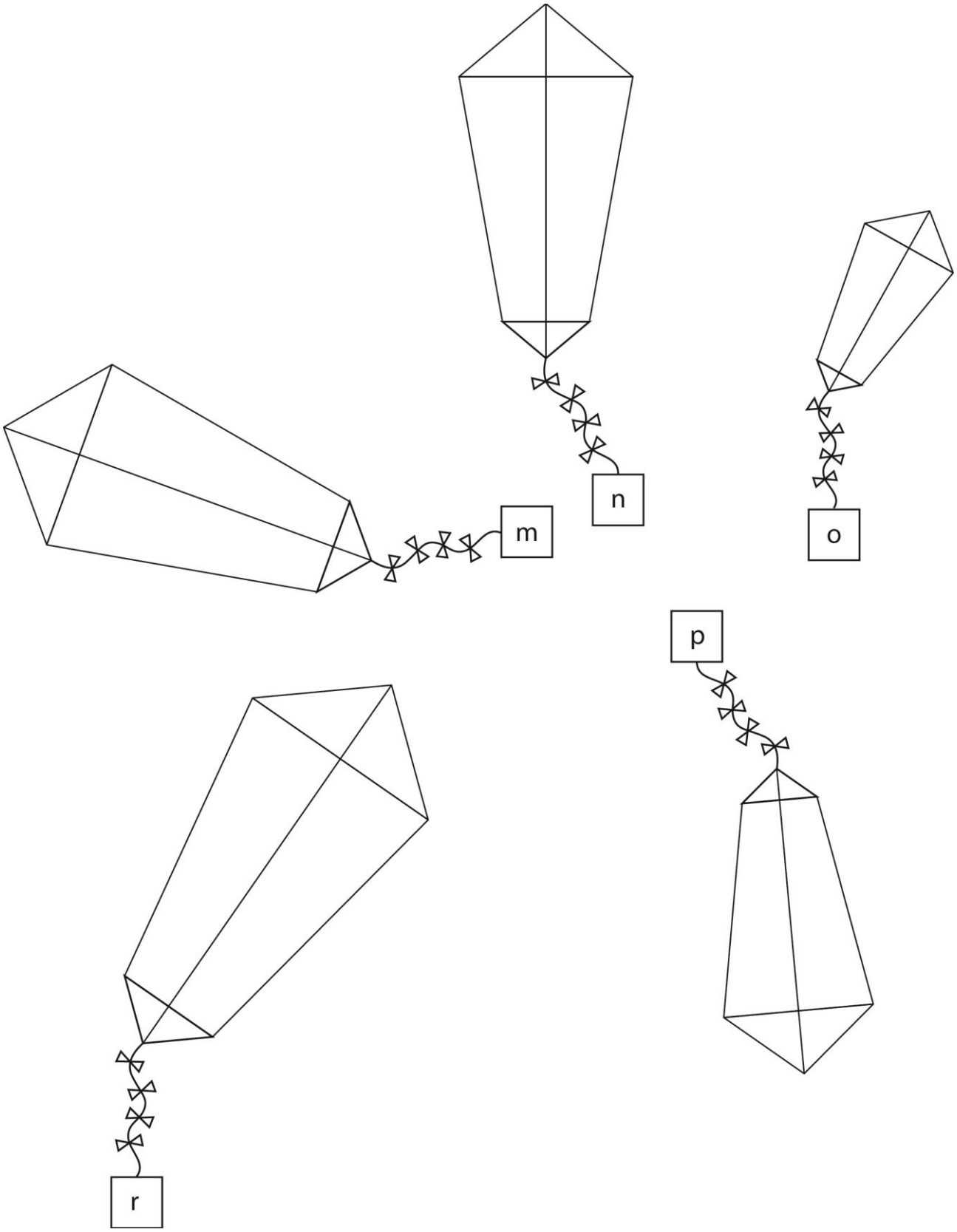

Auteures : Françoise Duquesne-Belfais et Marie-Alix Girodet

1. Quelles sont les ressemblances et les différences entre les cerfs-volants de la page précédente ?
– Ont-ils la même taille ?
– Ont-ils les mêmes longueurs de côté ?
– Ont-ils les mêmes angles ?

2.

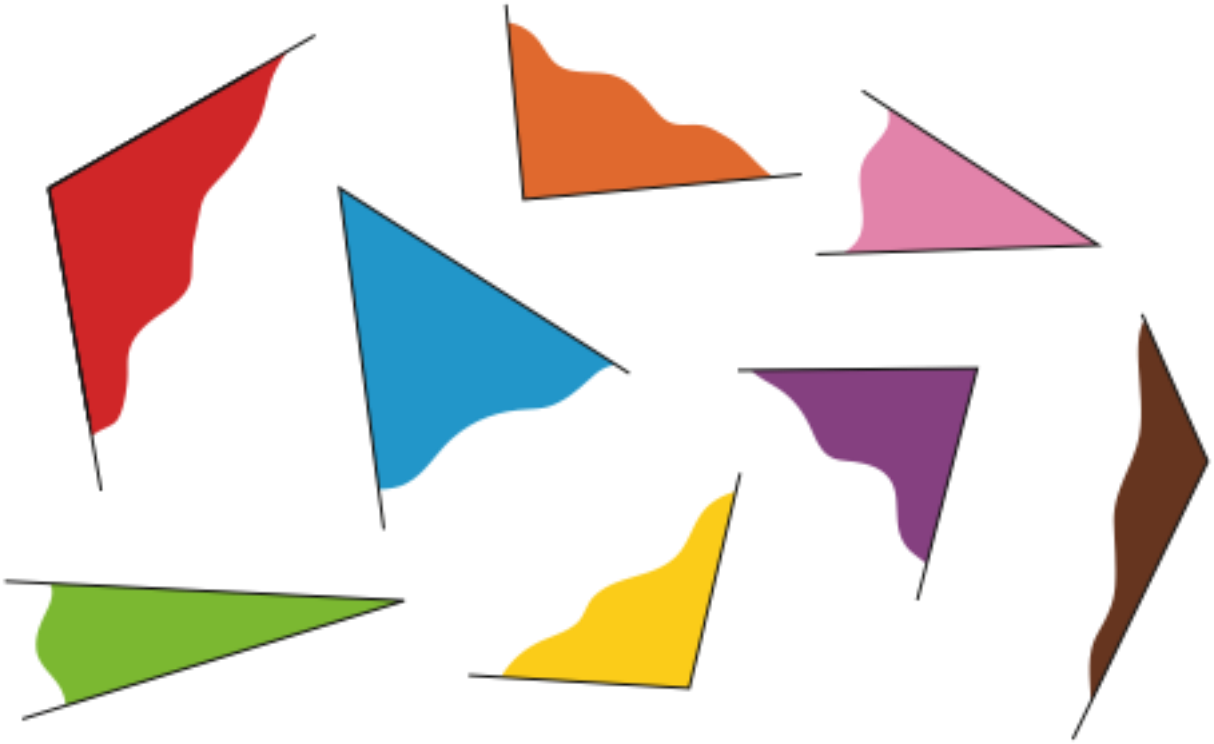

Utilise les gabarits d'angle ci-dessous pour colorier les angles des cerfs-volants avec la couleur qui convient.

Auteures : Françoise Duquesne-Belfais et Marie-Alix Girodet

3.

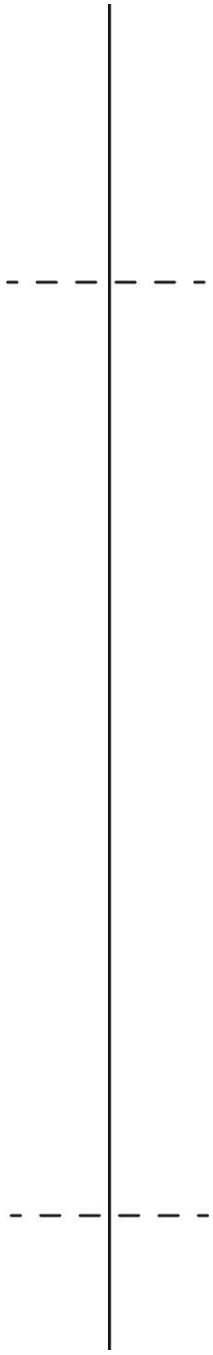

Dessine un cerf-volant en utilisant ta règle et les gabarits d'angles.

Justification : Comment as-tu tracé ton cerf-volant ?